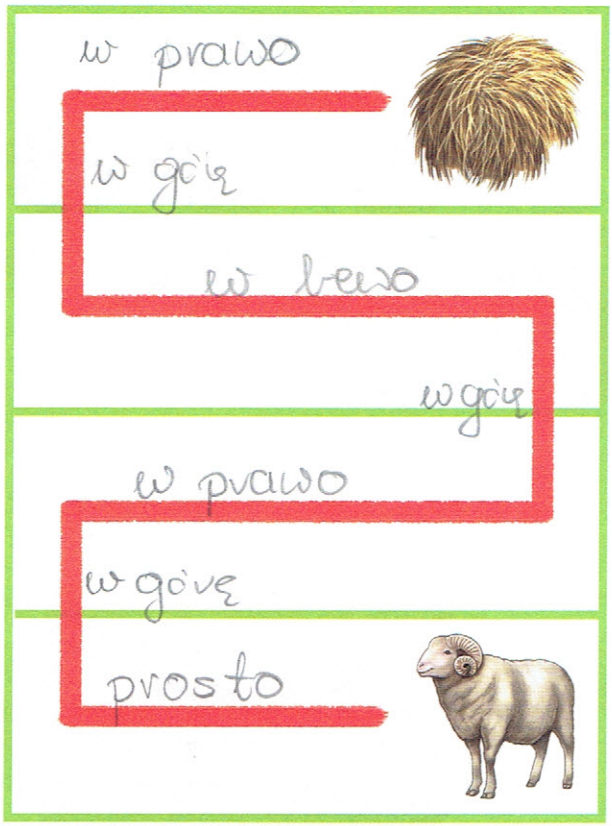

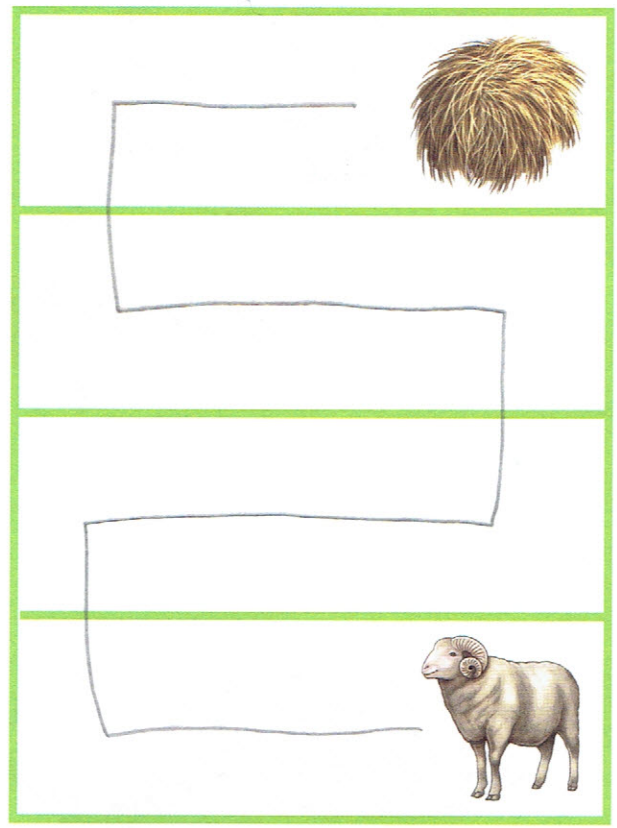

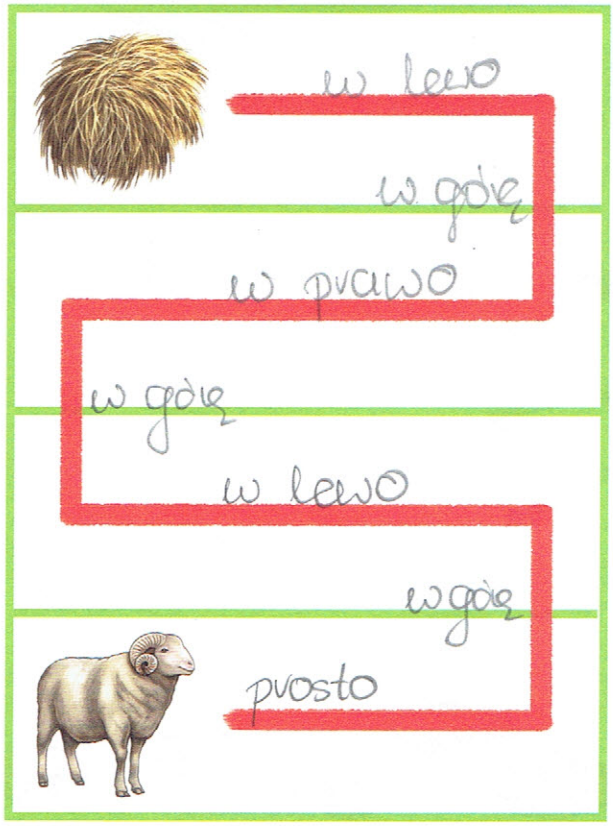

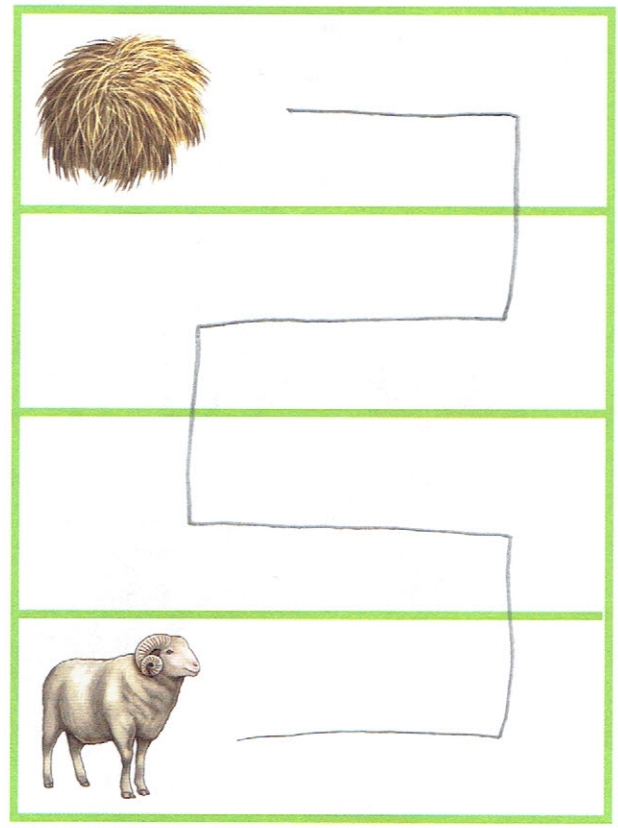

- W polach po prawej stronie odwzoruj drogę baranka do siana. Powiedz, w jakich kierunkach poruszał się baranek.